Основной Государственный Экзамен по МАТЕМАТИКЕ

Инструкция по выполнению работы

Экзаменационная работа состоит из двух частей, включающих в себя 25 заданий. Часть 1 содержит 19 заданий, часть 2 содержит 6 заданий с развёрнутым ответом.

На выполнение экзаменационной работы по математике отводится 3 часа 55 минут (235 минут).

Ответы к заданиям 7 и 13 запишите в бланк ответов № 1 в виде одной цифры, которая соответствует номеру правильного ответа.

Для остальных заданий части 1 ответом является число или последовательность цифр. Ответ запишите в поле ответа в тексте работы, а затем перенесите в бланк ответов № 1. Если получилась обыкновенная дробь, ответ запишите в виде десятичной.

Решения заданий части 2 и ответы к ним запишите на бланке ответов № 2. Задания можно выполнять в любом порядке. Текст задания переписывать не надо, необходимо только указать его номер.

Все бланки заполняются яркими чёрными чернилами. Допускается использование гелевой или капиллярной ручки.

Сначала выполняйте задания части 1. Начать советуем с тех заданий, которые вызывают у Вас меньше затруднений, затем переходите к другим заданиям. Для экономии времени пропускайте задание, которое не удаётся выполнить сразу, и переходите к следующему. Если у Вас останется время, Вы сможете вернуться к пропущенным заданиям.

При выполнении части 1 все необходимые вычисления, преобразования выполняйте в черновике. **Записи в черновике, а также в тексте контрольных измерительных материалов не учитываются при оценивании работы.**

Если задание содержит рисунок, то на нём непосредственно в тексте работы можно выполнять необходимые Вам построения. Рекомендуем внимательно читать условие и проводить проверку полученного ответа.

При выполнении работы Вы можете воспользоваться справочными материалами, выданными вместе с вариантом КИМ.

Баллы, полученные Вами за выполненные задания, суммируются. Постарайтесь выполнить как можно больше заданий и набрать наибольшее количество баллов.

Для прохождения аттестационного порога необходимо набрать не менее 8 баллов, из которых не менее 2 баллов должны быть получены за решение заданий по геометрии (задания 15–19, 23–25).

После завершения работы проверьте, чтобы ответ на каждое задание в бланках ответов №1 и №2 был записан под правильным номером.

Желаем успеха!

© 2021 Всероссийский проект «ОГЭ 100БАЛЛОВ» vk.com/oge100ballov
Составитель: Школа Пифагора

ТРЕНИРОВОЧНЫЙ КИМ № 211025

СПРАВОЧНЫЕ МАТЕРИАЛЫ

АЛГЕБРА

- Формула корней квадратного уравнения:

$$x=\frac{-b\pm\sqrt{D}}{2a}, \text{ где } D=b^2-4ac.$$

- Если квадратный трёхчлен ax^2+bx+c имеет два корня: x_1 и x_2, то

$$ax^2+bx+c=a(x-x_1)(x-x_2);$$

если квадратный трёхчлен ax^2+bx+c имеет единственный корень x_0, то

$$ax^2+bx+c=a(x-x_0)^2.$$

- Формула n-го члена арифметической прогрессии (a_n), первый член которой равен a_1 и разность равна d:

$$a_n=a_1+d(n-1).$$

- Формула суммы первых n членов арифметической прогрессии:

$$S_n=\frac{(a_1+a_n)n}{2}.$$

- Формула n-го члена геометрической прогрессии b_n, первый член которой равен b_1, а знаменатель равен q:

$$b_n=b_1\cdot q^{n-1}.$$

- Формула суммы первых n членов геометрической прогрессии:

$$S_n=\frac{(q^n-1)b_1}{q-1}.$$

Таблица квадратов двузначных чисел

		Единицы									
		0	1	2	3	4	5	6	7	8	9
Десятки	1	100	121	144	169	196	225	256	289	324	361
	2	400	441	484	529	576	625	676	729	784	841
	3	900	961	1024	1089	1156	1225	1296	1369	1444	1521
	4	1600	1681	1764	1849	1936	2025	2116	2209	2304	2401
	5	2500	2601	2704	2809	2916	3025	3136	3249	3364	3481
	6	3600	3721	3844	3969	4096	4225	4356	4489	4624	4761
	7	4900	5041	5184	5329	5476	5625	5776	5929	6084	6241
	8	6400	6561	6724	6889	7056	7225	7396	7569	7744	7921
	9	8100	8281	8464	8649	8836	9025	9216	9409	9604	9801

Обсуждение заданий: https://vk.com/topic-88725006_47891222
Разрешается свободное копирование в некоммерческих образовательных целях

ГЕОМЕТРИЯ

- Сумма углов выпуклого n-угольника равна $180°(n-2)$.
- Радиус r окружности, вписанной в правильный треугольник со стороной a, равен $\frac{\sqrt{3}}{6}a$.
- Радиус R окружности, описанной около правильного треугольника со стороной a, равен $\frac{\sqrt{3}}{3}a$.
- Для треугольника ABC со сторонами $AB=c$, $AC=b$, $BC=a$:

$$\frac{a}{\sin A}=\frac{b}{\sin B}=\frac{c}{\sin C}=2R,$$

где R — радиус описанной окружности.

- Для треугольника ABC со сторонами $AB=c$, $AC=b$, $BC=a$:

$$c^2=a^2+b^2-2ab\cos C.$$

- Формула длины l окружности радиусом R:

$$l=2\pi R.$$

- Формула длины l дуги окружности радиусом R, на которую опирается центральный угол в φ градусов:

$$l=\frac{2\pi R\varphi}{360}.$$

- Формула площади S параллелограмма со стороной a и высотой h, проведённой к этой стороне:

$$S=ah.$$

- Формула площади S треугольника со стороной a и высотой h, проведённой к этой стороне:

$$S=\frac{1}{2}ah.$$

- Формула площади S трапеции с основаниями a, b и высотой h:

$$S=\frac{a+b}{2}h.$$

- Формула площади S круга радиусом R:

$$S=\pi R^2.$$

© 2021 Всероссийский проект «ОГЭ 100БАЛЛОВ» vk.com/oge100ballov
Составитель: Школа Пифагора

ТРЕНИРОВОЧНЫЙ КИМ № 211025

Часть 1

Ответами к заданиям* 1–20 *являются число или последовательность цифр, которые следует записать в БЛАНК ОТВЕТОВ №* 1 *справа от номера соответствующего задания, начиная с первой клеточки. Если ответом является последовательность цифр, то запишите её* *без пробелов, запятых и других дополнительных символов*. *Каждый символ пишите в отдельной клеточке в соответствии с приведёнными в бланке образцами.

***Прочитайте внимательно текст и выполните задания* 1-5**

Каждый водитель в Российской Федерации должен быть застрахован по программе обязательного страхования гражданской ответственности (ОСАГО). Стоимость полиса получается умножением базового тарифа на несколько коэффициентов. Коэффициенты зависят от водительского стажа, мощности автомобиля, количества предыдущих страховых выплат и других факторов.

Коэффициент бонус-малус (**КБМ**) зависит от класса водителя. Это коэффициент, понижающий или повышающий стоимость полиса в зависимости от количества ДТП в предыдущий год. Сначала водителю присваивается класс 3. Срок действия полиса, как правило, один год. Каждый последующий год класс водителя рассчитывается в зависимости от числа страховых выплат в течение истекшего года, в соответствии со следующей таблицей.

Класс на начало годового срока страхования	Коэффициент КБМ	Класс по окончании годового срока страхования с учётом наличия страховых случаев				
		0 страховых выплат	1 страховая выплата	2 страховые выплаты	3 страховые выплаты	4 страховые выплаты
М	2,45	0	М	М	М	М
0	2,3	1	М	М	М	М
1	1,55	2	М	М	М	М
2	1,4	3	1	М	М	М
3	1	4	1	М	М	М
4	0,95	5	2	1	М	М
5	0,9	6	3	1	М	М
6	0,85	7	4	2	М	М
7	0,8	8	4	2	М	М
8	0,75	9	5	2	М	М
9	0,7	10	5	2	1	М
10	0,65	11	6	3	1	М
11	0,6	12	6	3	1	М
12	0,55	13	6	3	1	М
13	0,5	13	7	3	1	М

Обсуждение заданий: https://vk.com/topic-88725006_47891222
Разрешается свободное копирование в некоммерческих образовательных целях

1 Павел страховал свою гражданскую ответственность три года. В течение первого года были сделаны две страховые выплаты, после этого выплат не было.
Какой класс будет присвоен Павлу на начало четвёртого года страхования?

Ответ: _____.

2 Чему равен КБМ на начало четвёртого года страхования?

Ответ: _____.

3 Коэффициент возраста и водительского стажа (КВС) также влияет на стоимость полиса (см. таблицу).

Стаж, лет / Возраст, лет	0	1	2	3–4	5–6	7–9	10–14	более 14
16–21	1,87	1,87	1,87	1,66	1,66			
22–24	1,77	1,77	1,77	1,04	1,04	1,04		
25–29	1,77	1,69	1,63	1,04	1,04	1,04	1,01	
30–34	1,63	1,63	1,63	1,04	1,04	1,01	0,96	0,96
35–39	1,63	1,63	1,63	0,99	0,96	0,96	0,96	0,96
40–49	1,63	1,63	1,63	0,96	0,96	0,96	0,96	0,96
50–59	1,63	1,63	1,63	0,96	0,96	0,96	0,96	0,96
старше 59	1,60	1,60	1,60	0,93	0,93	0,93	0,93	0,93

Когда Павел получил водительские права и впервые оформил полис, ему было 24 года.
Чему равен КВС на начало 4-го года страхования?

Ответ: _____.

4 В начале третьего года страхования Павел заплатил за полис 18 745 руб. Во сколько рублей обойдётся Павлу полис на четвёртый год, если значения других коэффициентов (кроме КБМ и КВС) не изменятся?

Ответ: _____.

5 Павел въехал на участок дороги протяжённостью 2,7 км с камерами, отслеживающими среднюю скорость движения. Ограничение скорости на дороге – 60 км/ч. В начале и в конце участка установлены камеры, фиксирующие номер автомобиля и время проезда.

© 2021 Всероссийский проект «ОГЭ 100БАЛЛОВ» vk.com/oge100ballov
Составитель: Школа Пифагора

По этим данным компьютер вычисляет среднюю скорость на участке. Павел въехал на участок в 11:03:16, а покинул его в 11:05:31. Нарушил ли Павел скоростной режим? Если да, то на сколько км/ч средняя скорость на данном участке была выше разрешённой?

Ответ: _____.

6 Найдите значение выражения

$\frac{1}{5} - \frac{27}{20}$.

Ответ: _____.

7

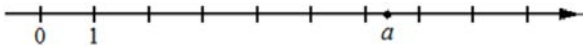

На координатной прямой отмечено число a.

Какое из утверждений для этого числа является верным?

1) $a - 4 < 0$
2) $a - 6 > 0$
3) $6 - a > 0$
4) $7 - a < 0$

Ответ: ☐

8 Найдите значение выражения

$(17a^{12} \cdot b^3 - (5a^4b)^3) : (4a^{12}b^3)$

при $b = 5$.

Ответ: _____.

9 Решите уравнение

$5x^2 + 4x - 1 = 0$.

Если уравнение имеет более одного корня, в ответ запишите больший из корней.

Ответ: _____.

Обсуждение заданий: https://vk.com/topic-88725006_47891222
Разрешается свободное копирование в некоммерческих образовательных целях

ТРЕНИРОВОЧНЫЙ КИМ № 211025

10 В среднем из 150 карманных фонариков, поступивших в продажу, три неисправных. Найдите вероятность того, что выбранный наудачу в магазине фонарик окажется исправен.

Ответ: _____.

11

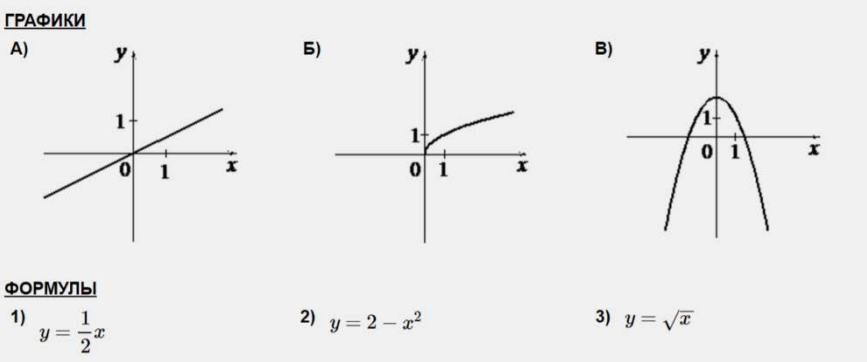

Установите соответствие между графиками функций и формулами, которые их задают.

В таблице под каждой буквой укажите соответствующий номер.

Ответ:

А	Б	В

12 Перевести значение температуры по шкале Фаренгейта в шкалу Цельсия позволяет формула $t_C = \frac{5}{9}(t_F - 32)$, где t_C – температура в градусах Цельсия, t_F – температура в градусах Фаренгейта. Сколько градусам по шкале Цельсия соответствует 149 градусов по шкале Фаренгейта?

Ответ: _____.

© 2021 Всероссийский проект «ОГЭ 100БАЛЛОВ» vk.com/oge100ballov
Составитель: Школа Пифагора

13 Укажите решение неравенства

$9x - 4(x - 7) \geq -3.$

1) $[5; +\infty)$
2) $(-\infty; -6{,}2]$
3) $[-6{,}2; +\infty)$
4) $(-\infty; 5]$

Ответ:

14 В 8:00 часы сломались и за каждый следующий час отставали на одно и то же количество минут по сравнению с предыдущим часом. В 23:00 того же дня часы отставали на 15 минут. На сколько минут отставали часы спустя 36 часов после того, как они сломались?

Ответ: _____.

15

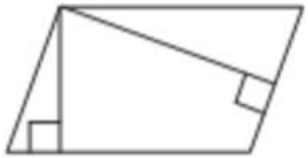

Площадь параллелограмма равна 48, а две его стороны равны 8 и 16. Найдите его высоты. В ответе укажите меньшую высоту.

Ответ: _____.

16

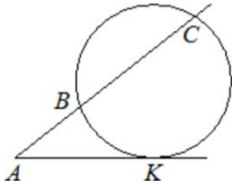

Через точку A, лежащую вне окружности, проведены две прямые. Одна прямая касается окружности в точке K. Другая прямая пересекает окружность в точках B и C, причём $AB = 2$, $BC = 6$. Найдите AK.

Ответ: _____.

Обсуждение заданий: https://vk.com/topic-88725006_47891222
Разрешается свободное копирование в некоммерческих образовательных целях

ТРЕНИРОВОЧНЫЙ КИМ № 211025

17

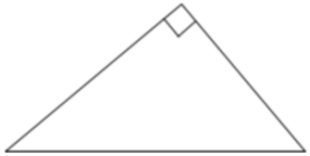

Два катета прямоугольного треугольника равны 6 и 7. Найдите площадь этого треугольника.

Ответ: _____.

18

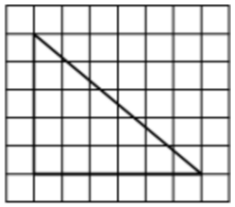

На клетчатой бумаге с размером клетки 1×1 изображён прямоугольный треугольник. Найдите длину его большего катета.

Ответ: _____.

19 Какое из следующих утверждений верно?

1) Основания любой трапеции параллельны.
2) Все углы ромба равны.
3) Две окружности пересекаются, если радиус одной окружности больше радиуса другой окружности.

В ответ запишите номер выбранного утверждения.

Ответ: _____.

Не забудьте перенести все ответы в бланк ответов № 1 в соответствии с инструкцией по выполнению работы.
Проверьте, чтобы каждый ответ был записан в строке с номером соответствующего задания.

© 2021 Всероссийский проект «ОГЭ 100БАЛЛОВ» vk.com/oge100ballov
Составитель: Школа Пифагора

Часть 2

При выполнении заданий 21–26 используйте БЛАНК ОТВЕТОВ № 2. Сначала укажите номер задания, а затем запишите его решение и ответ. Пишите чётко и разборчиво.

20 Решите неравенство

$$\frac{-15}{(x+1)^2-3} \geq 0.$$

21 Игорь и Паша могут покрасить забор за 30 часов. Паша и Володя могут покрасить этот же забор за 36 часов, а Володя и Игорь – за 45 часов. За сколько часов мальчики покрасят забор, работая втроём?

22 Постройте график функции

$$y = -4 - \frac{x+1}{x^2+x}.$$

Определите, при каких значениях m прямая $y = m$ не имеет с графиком общих точек.

23

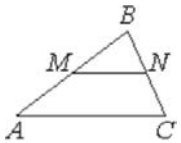

Прямая, параллельная стороне AC треугольника ABC, пересекает стороны AB и BC в точках M и N соответственно, $AC = 18$, $MN = 8$. Площадь треугольника ABC равна 81. Найдите площадь треугольника MBN.

24 На средней линии трапеции $ABCD$ с основаниями AD и BC выбрали произвольную точку E. Докажите, что сумма площадей треугольников BEC и AED равна половине площади трапеции.

25 Середина M стороны AD выпуклого четырёхугольника $ABCD$ равноудалена от всех его вершин. Найдите AD, если $BC = 14$, а углы B и C четырёхугольника равны соответственно $110°$ и $100°$.

Проверьте, чтобы каждый ответ был записан рядом с номером соответствующего задания.

Обсуждение заданий: https://vk.com/topic-88725006_47891222
Разрешается свободное копирование в некоммерческих образовательных целях

ТРЕНИРОВОЧНЫЙ КИМ № 211025

О проекте «Пробный ОГЭ каждую неделю»
Данный ким составлен командой всероссийского волонтёрского проекта «ОГЭ 100 баллов» https://vk.com/oge100ballov и безвозмездно распространяется для любых некоммерческих образовательных целей.

Нашли ошибку в варианте?
Напишите нам, пожалуйста, и мы обязательно её исправим!
Для замечаний и пожеланий: https://vk.com/topic-88725006_40825331
(также доступны другие варианты для скачивания)

СОСТАВИТЕЛЬ ВАРИАНТА:

ФИО:	Евгений Пифагор
Предмет:	Математика
Стаж:	10 лет готовлю к ЕГЭ и ОГЭ
Регалии:	Набрал 98 баллов на ЕГЭ по математике (профиль) 55 учеников набрали 90-100 баллов на ЕГЭ 2021 Высшее образование (ТГУ, 2009-2014) Победитель трёх олимпиад по высшей математике
Аккаунт и группа ВК:	https://vk.com/eugene10 https://vk.com/shkolapifagora
Ютуб и инстаграм:	https://www.youtube.com/user/ShkolaPifagora https://www.instagram.com/shkola_pifagora/

© 2021 Всероссийский проект «ОГЭ 100БАЛЛОВ» vk.com/oge100ballov
Составитель: Школа Пифагора

Система оценивания экзаменационной работы по математике

Часть 1

За правильный ответ на каждое из заданий 1–19 ставится 1 балл.

Номер задания	Правильный ответ	Текстовое решение	Видео решение
1	1	✍	▶
2	1,55	✍	▶
3	1,04	✍	▶
4	8060	✍	▶
5	12	✍	▶
6	-1,15	✍	▶
7	2	✍	▶
8	-27	✍	
9	0,2	✍	▶
10	0,98	✍	▶
11	132	✍	▶
12	65	✍	▶
13	3	✍	▶
14	36		
15	3	✍	▶
16	4	✍	▶
17	21	✍	▶
18	6	✍	▶
19	1	✍	▶
20	$(-1-\sqrt{3}; -1+\sqrt{3})$	✍	▶
21	24	✍	▶
22	-4; -3	✍	▶
23	16	✍	▶
24	■	✍	▶
25	$\frac{28\sqrt{3}}{3}$	✍	▶

ТРЕНИРОВОЧНЫЙ КИМ № 211025

Обсуждение заданий: https://vk.com/topic-88725006_47891222
Разрешается свободное копирование в некоммерческих образовательных целях

Часть 2

Критерии оценивания заданий с развёрнутым ответом

20

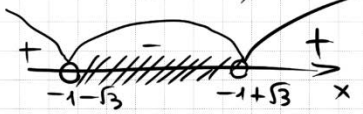

Решите неравенство $\frac{-15}{(x+1)^2-3} \geq 0$.

2D3686

$(x+1)^2 - 3 < 0$

$x^2 + 2x + 1 - 3 < 0$

$+x^2 + 2x - 2 < 0$

$D = 12 = \sqrt{12}^2 = (2\sqrt{3})^2$

$x_1 = \frac{-2+2\sqrt{3}}{2} = \frac{2(\sqrt{3}-1)}{2}$ $x_2 = \frac{-2-2\sqrt{3}}{2} = \frac{2\cdot(-1-\sqrt{3})}{2}$

Ответ: $(-1-\sqrt{3}; -1+\sqrt{3})$

Баллы	Содержание критерия
2	Обоснованно получен верный ответ
1	Решение доведено до конца, но допущена описка или ошибка вычислительного характера, с её учётом дальнейшие шаги выполнены верно
0	Решение не соответствует ни одному из критериев, перечисленных выше
2	*Максимальный балл*

21

Игорь и Паша могут покрасить забор за 30 часов. Паша и Володя могут покрасить этот же забор за 36 часов, а Володя и Игорь – за 45 часов. За сколько часов мальчики покрасят забор, работая втроём?

	Пр-ть	Время	Кол-во
И и П	$\frac{1}{30}$ забора/час	30 часов	1 забор
П и В	$\frac{1}{36}$ забора/час	36 часов	1 забор
В и И	$\frac{1}{45}$ забора/час	45 часов	1 забор
И+П+В	$\frac{15}{360}$ забора/час	?	1 забор

① $\frac{1}{30} + \frac{1}{36} + \frac{1}{45} = \frac{15}{180}$

Удвоенная пр-ть

② $\frac{15}{180} \cdot \frac{1}{2} = \frac{15}{360}$

Обычная пр-ть

③ $1 : \frac{15}{360} = \frac{360}{15} = 24$

Ответ: 24

Баллы	Содержание критерия
2	Ход решения задачи верный, получен верный ответ
1	Ход решения верный, все его шаги присутствуют, но допущена описка или ошибка вычислительного характера
0	Решение не соответствует ни одному из критериев, перечисленных выше
2	*Максимальный балл*

22

Постройте график функции

$y = -4 - \frac{x+1}{x^2+x}$.

Определите, при каких значениях m прямая $y = m$ не имеет с графиком общих точек.

4CB11B

$y = -4 - \frac{x+1}{x\cdot(x+1)}$

ОДЗ: $x \neq 0$, $x \neq -1$

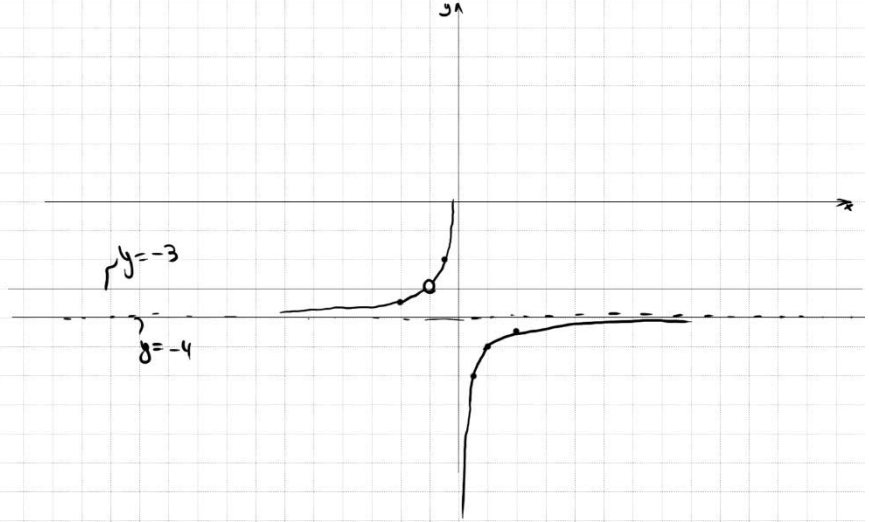

Получаем $y = -4 - \frac{1}{x}$

x	−2	−1	−0,5	0,5	1	2
y	−3,5	−3	−2	−6	−5	−4,5

Ответ: −4; −3

Баллы	Содержание критерия
2	График построен верно, верно найдены искомые значения параметра
1	График построен верно, но искомые значения параметра найдены неверно или не найдены
0	Решение не соответствует ни одному из критериев, перечисленных выше
2	*Максимальный балл*

ТРЕНИРОВОЧНЫЙ КИМ № 211025

© 2021 Всероссийский проект «ОГЭ 100БАЛЛОВ» vk.com/oge100ballov
Составитель: Школа Пифагора

Обсуждение заданий: https://vk.com/topic-88725006_47891222
Разрешается свободное копирование в некоммерческих образовательных целях

23

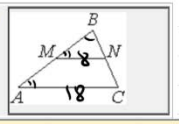

Прямая, параллельная стороне AC треугольника ABC, пересекает стороны AB и BC в точках M и N соответственно, $AC = 18$, $MN = 8$. Площадь треугольника ABC равна 81. Найдите площадь треугольника MBN.

① $\triangle ABC \sim \triangle BMN$ по 2 углам $\left(k = \frac{18}{8} = \frac{9}{4}\right)$

② $\frac{S_{ABC}}{S_{BMN}} = \left(\frac{9}{4}\right)^2$

$\frac{81}{S_{BMN}} = \frac{81}{16}$ $\Rightarrow S_{BMN} = 16$

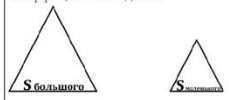

Отношение площадей

Отношение площадей подобных треугольников равно квадрату коэффициента подобия

$\frac{S_{\text{большого треугольника}}}{S_{\text{маленького треугольника}}} = k^2$

Баллы	Содержание критерия
2	Ход решения верный, все его шаги выполнены правильно, получен верный ответ
1	Ход решения верный, все его шаги выполнены правильно, но даны неполные объяснения, или допущена одна вычислительная ошибка
0	Решение не соответствует ни одному из критериев, перечисленных выше
2	*Максимальный балл*

Ответ: 16

24

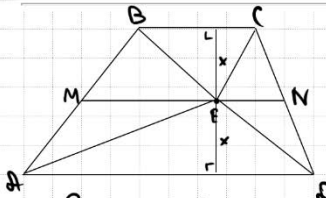

На средней линии трапеции $ABCD$ с основаниями AD и BC выбрали произвольную точку E. Докажите, что сумма площадей треугольников BEC и AED равна половине площади трапеции.

F57F67

$S_{\triangle BEC} + S_{\triangle AED} = \frac{1}{2} \cdot BC \cdot x + \frac{1}{2} \cdot AD \cdot x = \frac{1}{2} \cdot (BC + AD) \cdot x$

$S_{трап} = \frac{1}{2} \cdot (BC + AD) \cdot 2x$

$\Rightarrow \frac{\frac{1}{2} \cdot (BC + AD) \cdot x}{\frac{1}{2} \cdot (BC + AD) \cdot 2x} = \frac{1}{2}$

[redacted]

Баллы	Содержание критерия
2	Доказательство верное, все шаги обоснованы
1	Доказательство в целом верное, но содержит неточности
0	Решение не соответствует ни одному из критериев, перечисленных выше
2	*Максимальный балл*

25

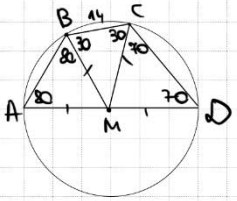

Середина M стороны AD выпуклого четырёхугольника $ABCD$ равноудалена от всех его вершин. Найдите AD, если $BC = 14$, а углы B и C четырёхугольника равны соответственно 110° и 100°.

048981

Впишем $ABCD$ в окружность

$\angle D = 180 - \angle B = 70 = \angle MCD$

$\angle A = 180 - \angle A = 80 = \angle ABM$

$\angle MBC = 30^\circ$

$\angle MCB = 30^\circ$

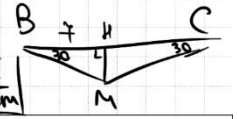

Рассмотрим $\triangle BCM$:

$\cos\angle HBM = \cos 30^\circ = \frac{\sqrt{3}}{2} = \frac{7}{BM}$

$BM = \frac{14}{\sqrt{3}}$

$AD = \frac{28}{\sqrt{3}} = \frac{28\sqrt{3}}{3}$

Баллы	Содержание критерия
2	Ход решения верный, получен верный ответ
1	Ход решения верный, все его шаги присутствуют, но допущена описка или ошибка вычислительного характера
0	Решение не соответствует ни одному из критериев, перечисленных выше
2	*Максимальный балл*

Ответ: $\frac{28\sqrt{3}}{3}$

ТРЕНИРОВОЧНЫЙ КИМ № 211025

© 2021 Всероссийский проект «ОГЭ 100БАЛЛОВ» vk.com/oge100ballov
Составитель: Школа Пифагора

Обсуждение заданий: https://vk.com/topic-88725006_47891222
Разрешается свободное копирование в некоммерческих образовательных целях

В соответствии с Порядком проведения государственной итоговой аттестации по образовательным программам основного общего образования (приказ Минпросвещения России и Рособрнадзора от 07.11.2018 № 189/1513 зарегистрирован Минюстом России 10.12.2018 № 52953),

«64. Экзаменационные работы проверяются двумя экспертами. По результатам проверки эксперты независимо друг от друга выставляют баллы за каждый ответ на задания экзаменационной работы... В случае существенного расхождения в баллах, выставленных двумя экспертами, назначается третья проверка. Существенное расхождение в баллах определено в критериях оценивания по соответствующему учебному предмету.

Третий эксперт назначается председателем предметной комиссии из числа экспертов, ранее не проверявших экзаменационную работу.

Третьему эксперту предоставляется информация о баллах, выставленных экспертами, ранее проверявшими экзаменационную работу обучающегося. Баллы, выставленные третьим экспертом, являются окончательными».

1. Работа направляется на третью проверку, если расхождение в баллах, выставленных двумя экспертами за выполнение любого из заданий, составляет 2 балла. В этом случае третий эксперт проверяет только ответ на то задание, которое было оценено двумя экспертами со столь существенным расхождением.

2. Работа участника ОГЭ направляется на третью проверку при наличии расхождений в двух или более заданиях. В этом случае третий эксперт перепроверяет задания 21–26 с развёрнутым ответом.

ТРЕНИРОВОЧНЫЙ КИМ № 211025

© 2021 Всероссийский проект «ОГЭ 100БАЛЛОВ» vk.com/oge100ballov
Составитель: Школа Пифагора

Обсуждение заданий: https://vk.com/topic-88725006_47891222
Разрешается свободное копирование в некоммерческих образовательных целях